図形はいくつ？（ふみゅん）

がつ　にち　なまえ

したの え のなかに、いろいろな かたちが 入(はい)っています。
それぞれ いくつ はいっているか、かぞえて かずをかきましょう。

1

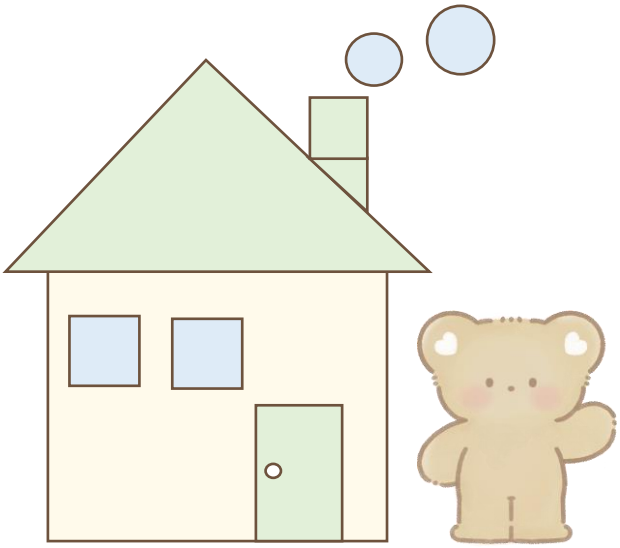

○ こ
△ こ
□ こ

2

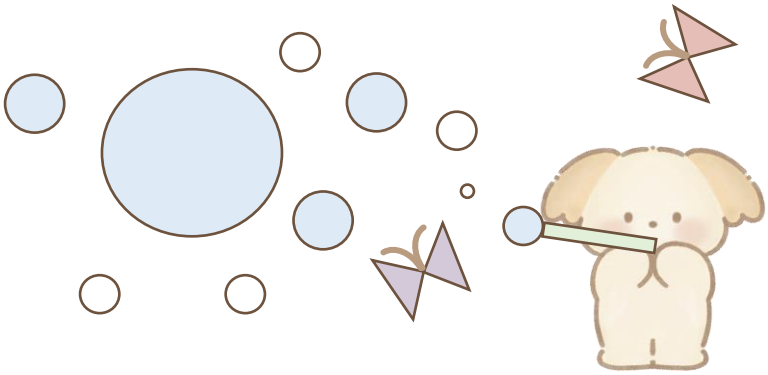

○ こ
△ こ
□ こ

3

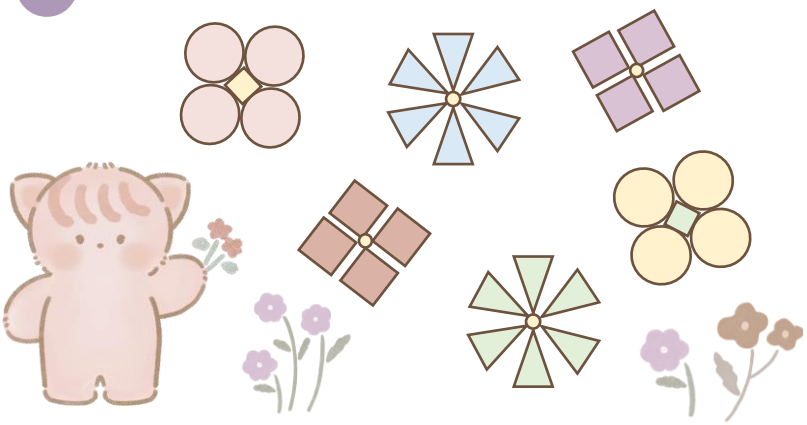

○ こ
△ こ
□ こ